令和５年度大阪府公立学校教員採用選考テスト

高等学校　地理歴史（地理）

解答についての注意点

1　解答用紙は、マーク式解答用紙と記述式解答用紙の２種類があります。

2　大問 **1** ～大問 **4** については、マーク式解答用紙に、大問 **5** については、記述式解答用紙に記入してください。

3　解答用紙が配付されたら、まずマーク式解答用紙に受験番号等を記入し、受験番号に対応する数字を、鉛筆で黒くぬりつぶしてください。
記述式解答用紙は、全ての用紙の上部に受験番号のみを記入してください。

4　大問 **1** ～大問 **4** の解答は、選択肢のうちから、**問題で指示された解答番号**の欄にある数字のうち一つを黒くぬりつぶしてください。
例えば、「解答番号は [1] 」と表示のある問題に対して、「**3**」と解答する場合は、解答番号 **1** の欄に並んでいる ① ② ③ ④ ⑤ の中の ③ を黒くぬりつぶしてください。

5　間違ってぬりつぶしたときは、消しゴムできれいに消してください。二つ以上ぬりつぶされている場合は、その解答は無効となります。

6　その他、係員が注意したことをよく守ってください。

指示があるまで中をあけてはいけません。

1　日本史について、（1）～（10）の問いに答えよ。

（1）天智天皇の死後、皇位継承をめぐって起こった大海人皇子と大友皇子の争いを何というか。次の**1**～**5**から一つ選べ。解答番号は　1

1　応仁の乱
2　承久の乱
3　壬申の乱
4　平治の乱
5　保元の乱

（2）次のア～オについて、7世紀に起きた出来事として正しいものを○、誤っているものを×とした場合、正しい組合せはどれか。下の**1**～**5**から一つ選べ。解答番号は　2

ア　蘇我馬子によって物部守屋が討たれた。
イ　遣唐留学生として阿倍仲麻呂が派遣された。
ウ　東大寺の盧舎那大仏像が鋳造された。
エ　白村江の戦いで、日本は唐と新羅の連合軍に敗れた。
オ　防人が対馬・壱岐・筑紫に初めて設置された。

	ア	イ	ウ	エ	オ
1	×	×	×	○	○
2	○	×	○	○	×
3	○	○	×	×	○
4	×	○	×	○	×
5	×	○	○	×	×

（3）平安時代に成立した作品とその作者の組合せとして、正しいものはどれか。次の **1** ～ **5** から一つ選べ。解答番号は 3

1 『徒然草』 ― 吉田兼好
2 『枕草子』 ― 紫式部
3 『方丈記』 ― 鴨長明
4 『蜻蛉日記』 ― 和泉式部
5 『更級日記』 ― 菅原孝標女

（4）平安時代に起きた出来事として、正しいものはどれか。次の **1** ～ **5** から一つ選べ。
解答番号は 4

1 征夷大将軍に任じられた坂上田村麻呂が胆沢を平定し、朝廷の支配を現在の北海道まで広げた。
2 最澄や空海は遣唐使とともに唐に渡って仏教を学び、帰国後に最澄が真言宗、空海が天台宗を開いた。
3 貴族は書院造とよばれる住居に住み、服装も唐風から日本風に変化した。
4 白河上皇は、幼少の皇子が堀河天皇として即位した後も、政治の実権をにぎった。
5 平清盛は、武家として初めて太政官の最高の官である内大臣となった。

（5）鎌倉時代、裁判基準としての法典である御成敗式目が制定された時の執権は誰か。次の **1** ～ **5** から一つ選べ。解答番号は 5

1 北条時宗
2 北条泰時
3 北条義時
4 北条時政
5 北条時頼

（6）次のア～オについて、室町時代に関する説明として正しいものを○、誤っているものを×とした場合、正しい組合せはどれか。下の **1** ～ **5** から一つ選べ。解答番号は 6

ア　海の交通が発達し、菱垣廻船や樽廻船などが活躍した。
イ　墨の濃淡で描く水墨画が雪舟により大成された。
ウ　借金の帳消しを認める徳政令を求めて、打ちこわしが起きた。
エ　商人や手工業者らの同業者ごとに五人組とよばれる組合がつくられた。
オ　勘合を所持した勘合船によって日明間の貿易が行われた。

	ア	イ	ウ	エ	オ
1	○	○	×	○	×
2	×	○	○	×	○
3	×	○	×	×	○
4	○	×	○	○	×
5	○	×	×	×	○

（7）江戸時代に起きた次のア～オの出来事を、古い順に左から右へ並べた場合、正しいものはどれか。下の **1** ～ **5** から一つ選べ。解答番号は 7

ア　新井白石は、通貨改良に努めるとともに、長崎貿易に関する海舶互市新例を発布し、貿易を制限することで金・銀・銅の海外流出を防いだ。
イ　寛政の改革では、農村と都市の復興に取り組むとともに、朱子学を振興するため朱子学以外の儒学を禁じた。
ウ　田沼意次は、商品流通に課税することを考え、株仲間に冥加金を課したうえで独占権を与えたほか、通貨制度の改革も行った。
エ　享保の改革では、足高の制を設けて人材登用を図るとともに、年貢増徴と新田開発に努めた。
オ　徳川綱吉は、儒学の教えを現実の政治の上に反映させようとし、諸国に忠孝を奨励する高札を立てさせた。

1　ア → オ → エ → ウ → イ
2　オ → ア → エ → ウ → イ
3　ア → オ → イ → エ → ウ
4　オ → ア → エ → イ → ウ
5　ア → オ → ウ → エ → イ

（8）「五箇条の誓文」に記されている内容として当てはまらないものはどれか。次の **1** ～ **5** から一つ選べ。解答番号は 8

1　智識ヲ世界ニ求メ大ニ皇基ヲ振起スヘシ
2　旧来ノ陋習ヲ破リ天地ノ公道ニ基クヘシ
3　人タルモノ五倫ノ道ヲ正シクスヘキ事
4　官武一途庶民ニ至ル迄各其志ヲ遂ケ人心ヲシテ倦マサラシメンコトヲ要ス
5　広ク会議ヲ興シ万機公論ニ決スヘシ

（9）明治時代に起きた次のア～オの出来事を、古い順に左から右へ並べた場合、正しいものはどれか。下の **1** ～ **5** から一つ選べ。解答番号は 9

ア　版籍奉還により、領地と領民が藩主から天皇に返上された。
イ　地租改正法を公布し、土地収益から算定した地価の３％の地租を徴収した。
ウ　日本の近代学校制度に関する最初の基本法令である学制が発布された。
エ　天皇は廃藩置県の詔を示し、361の藩が県となった。
オ　近代の日本と朝鮮との間での最初の条約となる日朝修好条規が結ばれた。

1　ア → エ → ウ → イ → オ
2　ア → エ → イ → ウ → オ
3　ア → イ → ウ → エ → オ
4　ウ → エ → オ → ア → イ
5　ウ → ア → イ → オ → エ

（10）昭和時代に起きた次のア～オの出来事を、古い順に左から右へ並べた場合、正しいものはどれか。下の **1** ～ **5** から一つ選べ。解答番号は 10

ア　日本が国際連盟を脱退する通告を行った。

イ　戦時に際して人的及び物的資源を統制・運用する権限を政府に与える国家総動員法が、第一次近衛内閣のもとで制定された。

ウ　奉天付近の柳条湖で、日本の関東軍が南満州鉄道の線路を爆破した。

エ　陸軍将校が反乱を起こし、斎藤実や高橋是清らを襲撃し、首相官邸などを占拠した。

オ　海軍将校らが首相官邸を襲い、犬養毅首相を射殺した。

1　ウ → オ → ア → イ → エ

2　ウ → オ → ア → エ → イ

3　ウ → オ → エ → ア → イ

4　オ → ウ → エ → ア → イ

5　オ → ウ → ア → イ → エ

2 世界史に関する次の（1）～（10）の問いに答えよ。

（1）古代オリエントについて述べた次の文章を読み、ア～エの国名の組み合わせとして正しいものを**1**～**5**より一つ選べ。解答番号は 11

> （　ア　）は前７世紀前半に、オリエント全土のさまざまな民族を支配し統合した。しかし、諸民族の反乱を受け首都のニネヴェは陥落し、その後オリエントには４つの王国が分立した。４つの王国とはエジプト、ユダ王国を滅ぼした（　イ　）、イラン高原を支配した（　ウ　）、最古の金属貨幣を鋳造したとされる（　エ　）である。

1	ア　新バビロニア	イ　メディア	ウ　アッシリア	エ　リディア
2	ア　アッシリア	イ　リディア	ウ　新バビロニア	エ　メディア
3	ア　アッシリア	イ　新バビロニア	ウ　リディア	エ　メディア
4	ア　新バビロニア	イ　アッシリア	ウ　メディア	エ　リディア
5	ア　アッシリア	イ　新バビロニア	ウ　メディア	エ　リディア

（2）中国の諸子百家の人物とそれぞれの主張について、**1**～**5**より誤っているものを一つ選べ。
解答番号は 12

1　墨子は普遍的な相互愛を意味する「兼愛説」を説いた。
2　老子はあるがままの自然な状態（無為自然）を理想とした。
3　荀子は性悪説を唱え、法律による統治（法治主義）を重視した。
4　孔子は家族の間の礼節と愛情を広く天下におよぼしていけば、理想的な社会秩序が実現できると唱えた。
5　孟子は性善説を唱え、人は生まれながらに善であると強調した。

（3）中国の北宋における王安石の新法の説明として、**1**～**5**より正しいものを一つ選べ。
解答番号は 13

1　市易法とは、政府が大商人から商品を適正価格で買い上げ、それを担保もしくは保証人のある中小商人に売りさばかせることを定めたものである。
2　青苗法とは、各地の特産物を輸送させ、不足地で売却することを定めたものである。
3　保甲法とは、政府が徴税や治安維持などの労役の代わりに免役税を徴収し、労役を望む者に雇銭を給して募集することを定めたものである。
4　均輸法とは、政府が民に低利で穀物を貸し付け、収穫時に返済させることを定めたものである。
5　募役法とは、治安維持を目的として民に軍事訓練を行うことを定めたものである。

（4）大航海時代に関連する人物について述べたア～オのうち、正しいものを○、誤っているものを×とした場合、正しい組み合わせはどれか。**1**～**5**より一つ選べ。解答番号は 14

ア　エンリケ航海王子は、アフリカ大陸最南端の岬に到達した。
イ　カブラルは現在のブラジルに到達し、同地をポルトガルが領有するきっかけを作った。
ウ　コロンブスは、1492年にサン＝サルバドル島に到着した。
エ　マゼランはスペイン国王と契約を結び、西回りのアジア航路を発見するため航海に出発した。
オ　バルボアはパナマ地峡を横断し、インド洋に到達した。

	ア	イ	ウ	エ	オ
1	○	×	×	○	×
2	×	○	○	×	×
3	×	○	×	○	○
4	○	×	○	×	○
5	×	○	○	○	×

（5）南北アメリカ文明について、以下の説明にあてはまる文明を**1**～**5**より一つ選べ。
解答番号は 15

> 建築、土木技術の面では高度の水準に達し、整然たる都市計画に基づく壮大な石造建築物や道路網が生まれた。文字を使用しなかったが、記録にはキープ（結縄）が用いられた。独自の発展を遂げたが、16世紀にスペイン人によって征服された。

1　オルメカ文明
2　テオティワカン文明
3　インカ文明
4　アステカ文明
5　マヤ文明

（6）宗教改革に関連する人物について述べた次の文章を読み、1～5より誤っているものを一つ選べ。
解答番号は 16

1　マルティン＝ルターは贖宥状（免罪符）の販売に対して、九十五ヵ条の論題で批判した。
2　ツヴィングリはエラスムスらの影響を受け、スイスで宗教改革を展開した。
3　カルヴァンは、魂が救われるかどうかはあらかじめ神によって決定されているという「予定説」を唱えた。
4　メアリ1世は、首長法によって国王がイギリス国教会の首長であると宣言した。
5　イグナティウス＝ロヨラは宗教改革に対抗して、フランシスコ＝ザビエルらとともにイエズス会を設立した。

（7）フランス革命の一連の流れについて、次のア～オの出来事をおこった順に左から右へと並び替えた場合、正しいものはどれか。1～5より一つ選べ。解答番号は 17

ア　国民公会で王政の廃止を宣言し、第一共和政が樹立された。
イ　パリ民衆がバスティーユ牢獄を襲撃した。
ウ　ブリュメール18日のクーデタがおこった。
エ　男子普通選挙制を認めた1793年憲法が制定された。
オ　国王ルイ16世と王妃マリ＝アントワネットがオーストリアへの逃亡を試みたが失敗し、パリに送還された。

1　イ → ア → オ → エ → ウ
2　イ → オ → ア → エ → ウ
3　イ → オ → ア → ウ → エ
4　オ → ア → イ → ウ → エ
5　オ → ア → イ → エ → ウ

（8）アヘン戦争について述べた次の文章を読み、1～5より誤っているものを一つ選べ。
解答番号は 18

1　清の茶をイギリスに、イギリスの綿製品をインドに、インド産のアヘンを清に運ぶ三角貿易により、清から大量の銀が国外に流出した。
2　アヘンの密貿易の増加に伴い、清は林則徐を上海に派遣して取締りにあたらせた。
3　清はイギリスと南京条約を結び、香港島の割譲、上海・寧波・福州・厦門・広州の5港の開港、公行の廃止、賠償金の支払いなどを認めた。
4　虎門寨追加条約により、清はイギリスに片務的最恵国条款や開港場におけるイギリス人の土地租借および住居建築などを認めた。
5　清はイギリスに続き、アメリカと望厦条約、フランスと黄埔条約を結んだ。

（9）次の表はアメリカ合衆国への移民の数の推移を年代別に表しており、表中のア～エは日本、メキシコ、アイルランド、ソ連（ロシア）のいずれかを示している。各国の組み合わせとして正しいものを **1** ～ **5** より一つ選べ。解答番号は 19

＜表＞1861年～1960年におけるアメリカ合衆国への移民の推移

著作権保護の観点により、表を掲載いたしません。

出典：アメリカ合衆国国土安全保障省（https://www.dhs.gov/immigration-statistics/yearbook/2000）
webページよりDLできるPDFファイル19-20ページに掲載されている表より数値を引用して、問題を作成。

『2000 Statistical Yearbook of the Immigration and Naturalization Service』より作成

1	ア　ソ連（ロシア）	イ　アイルランド	ウ　メキシコ	エ　日本
2	ア　メキシコ	イ　アイルランド	ウ　ソ連（ロシア）	エ　日本
3	ア　ソ連（ロシア）	イ　日本	ウ　アイルランド	エ　メキシコ
4	ア　アイルランド	イ　ソ連（ロシア）	ウ　メキシコ	エ　日本
5	ア　アイルランド	イ　日本	ウ　ソ連（ロシア）	エ　メキシコ

（10）第一次世界大戦において、同盟国側で参戦した国の正しい組み合わせを、**1** ～ **5** より一つ選べ。解答番号は 20

1	オスマン帝国	ロシア	オーストリア＝ハンガリー帝国
2	オスマン帝国	フランス	ロシア
3	フランス	ポルトガル	オーストリア＝ハンガリー帝国
4	ロシア	ブルガリア	ポルトガル
5	オスマン帝国	ブルガリア	オーストリア＝ハンガリー帝国

3 下の（1）～（10）の問いに答えよ。

（1）2015年、国連持続可能な開発サミットが開催され、持続可能な開発目標が設定された。（ア）～（オ）に当てはまる語句の組合せとして正しいものを**1**～**5**から一つ選べ。

解答番号は 21

1．（ア）をなくそう	2．飢餓をゼロに	3．すべての人に健康と福祉を
4．質の高い（イ）をみんなに	5．ジェンダー平等を実現しよう	6．安全な水とトイレを世界中に
7．エネルギーをみんなにそしてクリーンに	8．働きがいも（ウ）も	9．産業と技術革新の基盤をつくろう
10．人や国の不平等をなくそう	11．住み続けられるまちづくりを	12．つくる責任つかう責任
13．（エ）に具体的な対策を	14．海の豊かさを守ろう	15．陸の豊かさも守ろう
16．平和と（オ）をすべての人に	17．パートナーシップで目標を達成しよう	

	（ア）	（イ）	（ウ）	（エ）	（オ）
1	貧困	教育	働き方	南北問題	幸福
2	貧困	教育	経済成長	気候変動	公正
3	貧困	福祉	働き方	気候変動	公正
4	紛争	福祉	経済成長	気候変動	公正
5	紛争	教育	働き方	南北問題	幸福

（2）持続可能な社会をめざす国際的な活動の説明として、正しい文章を**1**～**5**から一つ選べ。
解答番号は 22

1　1972年に開かれた国連人間環境会議では、環境分野での国際的な取組に関する行動計画「アジェンダ21」が採択された。
2　1997年に京都で開かれた気候変動枠組条約締約国会議において、全ての批准国に温室効果ガス削減義務が課せられた。
3　2015年に採択されたパリ協定を中国とアメリカは当初批准をしていたが、2018年に離脱した。
4　2021年にグラスゴーで開かれた気候変動枠組条約締約国会議において、全ての批准国が石炭の使用を停止することを宣言した。
5　2020年に日本政府は、2050年までに日本の温室効果ガス排出量を全体としてゼロとする、カーボン・ニュートラルをめざすことを宣言した。

（3）日本の選挙制度の説明として、誤っている文章を**1**～**5**から一つ選べ。
解答番号は 23

1　2013（平成25）年に公職選挙法の一部を改正する法律が成立し、ソーシャルネットワークサービスやインターネット共有サービスを利用した選挙運動が可能になった。
2　2015（平成27）年に公職選挙法の一部を改正する法律が成立し、2016年から選挙権年齢が「満20歳以上」から「満18歳以上」に引き下げられた。
3　衆議院議員総選挙では、小選挙区選挙と比例代表選挙が同じ投票日に行われている。
4　参議院議員選挙については、３年ごとに議員の半数を改選することが日本国憲法で定められている。
5　衆議院議員、都道府県知事の被選挙権資格年齢は、ともに「満30歳以上」である。

（4）日本の国会の説明として、誤っている文章を**1**～**5**から一つ選べ。
解答番号は 24

1　国会には、裁判官の罷免の訴追を行うための裁判官訴追委員会及び罷免の訴追を受けた裁判官を裁判するための裁判官弾劾裁判所が設けられている。
2　法律案は、衆議院で可決し、参議院でこれと異なる議決をした場合に、衆議院において出席議員の３分の２以上の多数で再び可決すれば法律となる。
3　内閣不信任決議について、両院協議会を開いても意見が一致しない時、または参議院が一定期間内に議決しない場合には、衆議院の議決が国会の議決となる。
4　特別会（特別国会）は、解散による衆議院の総選挙の日から30日以内に召集される。
5　衆議院の解散中、国に緊急の問題が起こった場合には、内閣の要請によって参議院だけで集まる参議院の緊急集会が開かれる。

（5）日本銀行の説明として、誤っている文章を１～５から一つ選べ。
解答番号は 25

1　日本銀行は、「発券銀行」として、銀行券を発行し、金融機関との間で銀行券の受払を行うことなどを通じて、銀行券の安定供給を確保する業務を行っている。
2　日本銀行は、物価の安定を目的として、オペレーション（公開市場操作）などの手段を用い、金融政策を行っている。
3　日本銀行は、民間の金融機関が資金を日本銀行に預けずに、企業への融資や、投資を促す政策を行うため、2016年にマイナス金利政策を導入した。
4　日本銀行は、国の資金である国庫金に関する事務や政府に対して資金提供を行っていることから「政府の銀行」と呼ばれている。
5　日本銀行は、銀行をはじめとする民間の金融機関から当座預金を受け入れたり、金融機関との間で貸し出しや有価証券の売買を行う役割を担うことから「銀行の銀行」と呼ばれている。

（6）日本の税の説明として、誤っている文章を１～５から一つ選べ。
解答番号は 26

1　日本国憲法では「あらたに租税を課し，又は現行の租税を変更するには，法律又は法律の定める条件によることを必要とする」と記されている。
2　所得税や法人税は国税、住民税や固定資産税は地方税に分類される。
3　所得税や法人税は直接税、消費税や関税は間接税に分類される。
4　所得税の税率は、所得が多くなるほど段階的に高くなる累進税率となっている。
5　令和3年度の歳出は、当初予算で約107兆円であり、その90％を所得税や法人税、消費税などの「租税・印紙収入」で賄っている。

（7）日本の労働者の権利の説明として、誤っている文章を１～５から一つ選べ。
解答番号は 27

1　日本国憲法では、労働者の権利と義務について「すべて国民は，勤労の権利を有し，義務を負ふ」ということとともに、「児童は，これを酷使してはならない」ということが記されている。
2　日本国憲法では、使用者による不当労働行為を防ぐために「勤労者の団結する権利及び団体交渉その他の団体行動をする権利は，これを保障する」と記されている。
3　国家公務員法や地方公務員法では、公務員の地位の特殊性と職務の公共性にかんがみ、公務員によるストライキなどの争議行為等は禁止されている。
4　労働基準法では、１日８時間、１週40時間を労働時間の限度と定め、時間外労働は原則として１か月45時間、１年540時間を超えないものと記されている。
5　労働組合法では、労働組合に加入したことを理由とし、解雇等の不利益な取扱いをすることを不当労働行為とし、そのような行為をしてはならないと規定されている。

（8）日本における人権への取組に関する説明として、誤っている文章を**1**～**5**から一つ選べ。
解答番号は 28

1　法務省の人権擁護機関では、1949（昭和24）年から毎年、人権デーを最終日とする1週間を「人権週間」と定めている。
2　1985年には男女雇用機会均等法が制定されたが、2020年の労働力人口総数に占める女性の割合は30%を下回っている。
3　1989年の国連総会で、子どもの人権や自由を尊重し、子どもに対する保護と援助を目的とした「児童の権利に関する条約」が採択され、日本は1994年にこの条約を批准した。
4　2004年に障害者基本法が改正され、障がいを理由とする差別禁止の理念が法律に明記されるとともに、12月9日の「障害者の日」が12月3日から9日までの「障害者週間」に拡大された。
5　2004年に「性同一性障害者の性別の取扱いの特例に関する法律」が施行され、この法律により、性同一性障がい者であって一定の条件を満たす者については、性別の取扱いの変更の審判を受けることができるようになった。

（9）日本国憲法第96条について、以下の条文中の（　ア　）～（　エ　）に当てはまる語句の組合せとして正しいものを**1**～**5**から一つ選べ。
解答番号は 29

第九十六条
1．この憲法の改正は，各議院の総議員の（　ア　）の賛成で，国会が，これを発議し，国民に提案してその承認を経なければならない。この承認には，特別の国民投票又は国会の定める選挙の際行はれる投票において，その（　イ　）の賛成を必要とする。
2．憲法改正について前項の承認を経たときは，（　ウ　）は，国民の名で，この憲法と一体を成すものとして，直ちにこれを（　エ　）する。

	（　ア　）	（　イ　）	（　ウ　）	（　エ　）
1	三分の二以上	過半数	天皇	公布
2	過半数	三分の二以上	天皇	公布
3	三分の二以上	三分の二以上	内閣総理大臣	公布
4	過半数	三分の二以上	内閣総理大臣	施行
5	三分の二以上	過半数	内閣総理大臣	施行

（10）日本の司法制度の説明として、正しい文章を **1** ～ **5** から一つ選べ。

解答番号は 30

1　刑事事件において第一審は全て地方裁判所が取り扱うこととなっている。

2　日本国憲法では、「最高裁判所は，一切の法律，命令，規則又は処分が憲法に適合するかしないかを決定する権限を有する終審裁判所である」と記されているが、これまで最高裁判所が違憲判決を出した判例はない。

3　日本国憲法では、「何人も，法律の定める手続によらなければ，その生命若しくは自由を奪はれ，又はその他の刑罰を科せられない」と記されている。

4　日本国憲法では、「最高裁判所の裁判官の任命は，その任命後初めて行はれる参議院議員選挙の際国民の審査に付し，その後十年を経過した後初めて行はれる参議院議員選挙の際更に審査に付し，その後も同様とする」と記されている。

5　裁判員制度では、職種を問わず、選挙権のある人の中から、翌年の裁判員候補者となる人を毎年抽選で選ばれ、裁判所ごとに裁判員候補者名簿が作成される。

4 次の（1）～（10）の問いに答えよ。

（1）

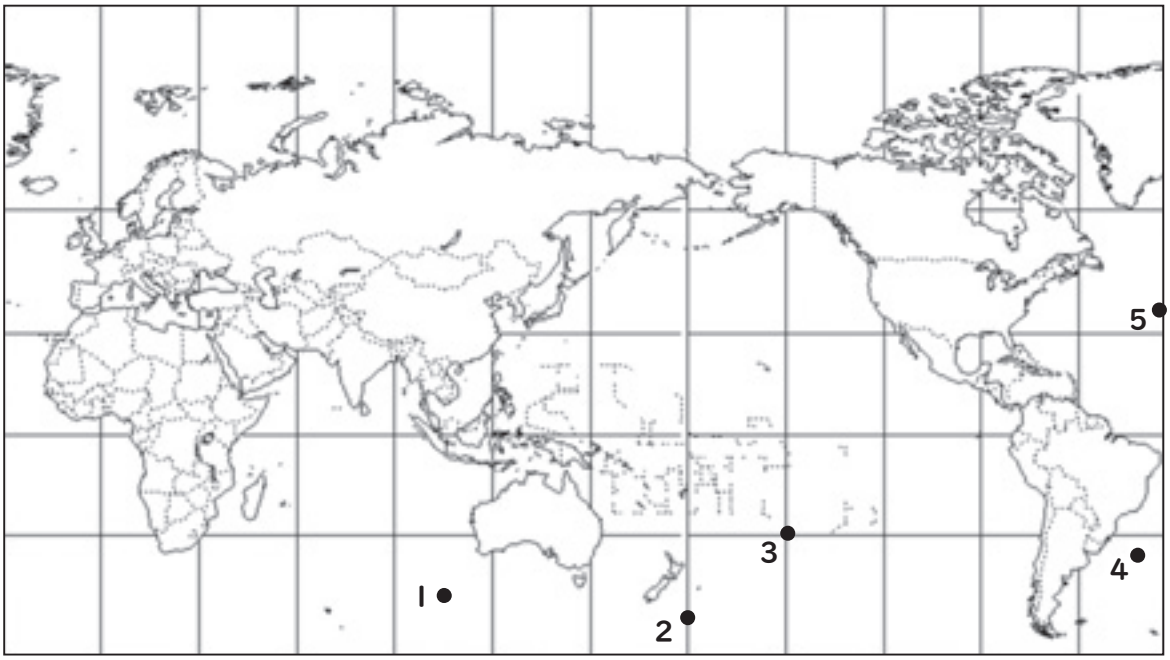

図 1

下の図1で示した**1**～**5**の地点のうち、ロンドンの対蹠点はどれか。**1**～**5**から一つ選べ。
解答番号は 31

（2）北緯90度上における経度1度に対する弧の長さはどれか。次の**1**～**5**から一つ選べ。
解答番号は 32

1 111.319km
2 96.486km
3 71.696km
4 38.187km
5 0.000km

（3）

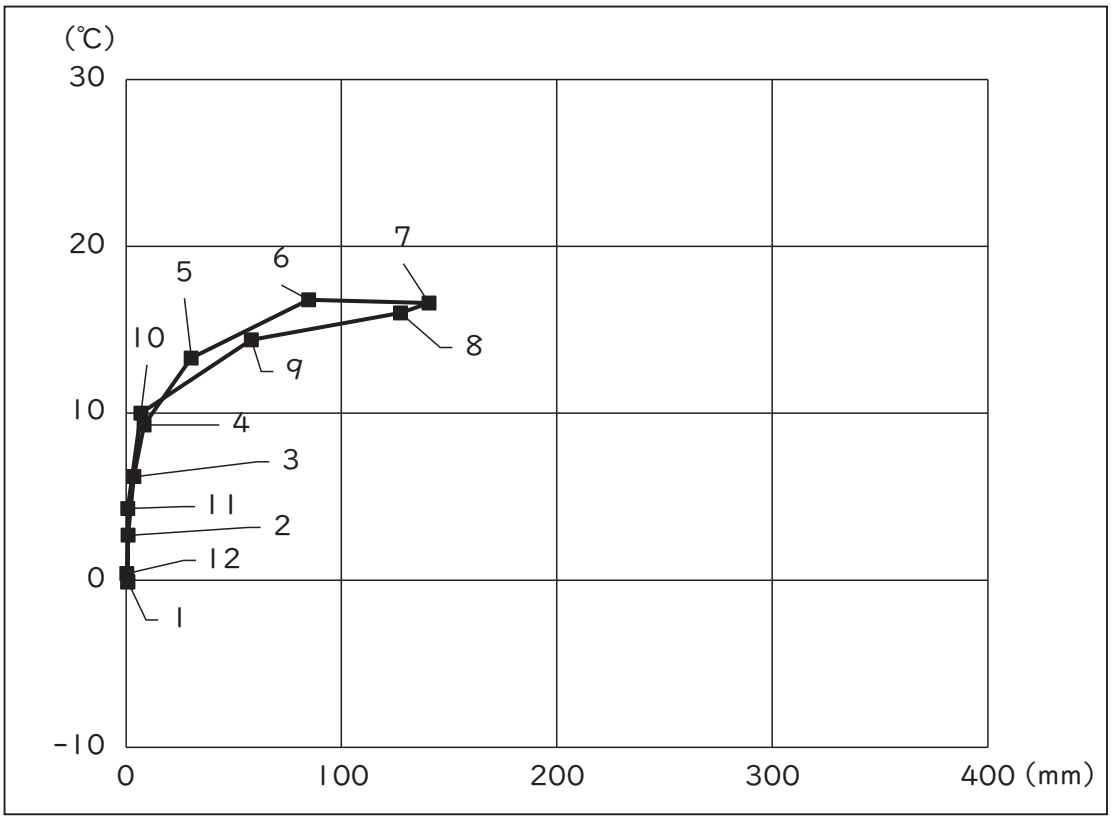

下の図２のハイサーグラフが示す月平均気温と月降水量に該当する都市はどれか。次の **1** ～ **5** から一つ選べ。解答番号は 33

（気象庁ホームページより作成）

図　2

1　ラサ
2　クスコ
3　ラパス
4　メキシコシティ
5　アディスアベバ

（4）次の **1** ～ **5** の地図記号のうち、日本において森林限界より標高の高い高山帯でみられる植生を示す地図記号はどれか。**1** ～ **5** から一つ選べ。解答番号は 34

1　**2**　**3**　**4**　**5**

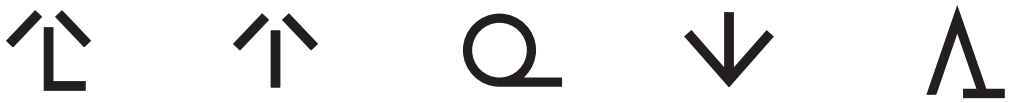

（5）次の **1** ～ **5** の緯度帯のうち、年平均蒸発量が年平均降水量を上回るものはどれか。**1** ～ **5** から一つ選べ。解答番号は 35

1　北緯０度から北緯10度
2　北緯20度から北緯30度
3　北緯40度から北緯50度
4　北緯60度から北緯70度
5　北緯80度から北緯90度

（6）次のア～エのうち、漁場が形成される自然条件を備えた水域の説明として正しいものを○、誤っているものを×とした場合、正しい組合せはどれか。**1** ～ **5** から一つ選べ。解答番号は 36

ア　水底まで陽光が透過する沿岸の浅瀬
イ　水底の栄養塩類が対流によって水界の表層に運ばれる水域
ウ　暗礁や浅瀬など海底が突起している水域
エ　水温や塩分濃度の異なる海水が接してつくる潮境

	ア	イ	ウ	エ
1	○	○	○	○
2	○	○	○	×
3	○	×	×	×
4	×	×	×	○
5	×	○	○	○

（7）下の表１は、2019（平成31／令和元）年における、いわし類、かつお類、たい類、たら類、まぐろ類の都道府県別漁獲量の多い上位５都道県をそれぞれ示したものである。表１中のア～オは、愛媛県、東京都、福岡県、北海道、宮城県のいずれかである。次の**１**～**５**のうち、東京都と宮城県に該当する正しい組合せはどれか。**１**～**５**から一つ選べ。解答番号 37

表　１

単位（トン）

いわし類	かつお類	たい類	たら類	まぐろ類
茨城県 211,304	静岡県 70,143	長崎県 4,533	オ 185,660	静岡県 26,750
長崎県 66,752	ア 32,138	ウ 2,744	岩手県 9,061	ア 22,062
千葉県 60,507	イ 30,634	島根県 1,700	ア 5,003	高知県 13,972
福島県 47,323	高知県 18,667	エ 1,650	青森県 4,699	宮崎県 13,501
ア 47,203	三重県 15,863	兵庫県 1,640	石川県 795	イ 13,105

（『データでみる県勢』2022年版より作成）

	東京都	宮城県
１	イ	オ
２	ア	オ
３	イ	ア
４	ウ	ア
５	ア	エ

（8）次の文章は、国際連合食糧農業機関について述べたものである。下線部①～③のうち、1箇所に誤りがある。誤っている箇所と適当な語句の正しい組合せはどれか。次の**1**～**5**から一つ選べ。解答番号は 38

> 国際連合食糧農業機関は、世界各国国民の栄養水準及び生活水準の向上等の施策を通じた世界経済の発展及び人類の飢餓からの解放を目的に、①1945年に設立された。本部を②ローマにおき、国際的ルールの策定のほか、世界の食料・農林水産物に関する調査分析や開発途上国に対する技術助言等の機能をもつ。略称は③UNEP。

	誤っている箇所	適当な語句
1	下線部①	1960年
2	下線部①	1972年
3	下線部②	ジュネーブ
4	下線部③	FAO
5	下線部③	WMO

（9）下の表2は、2020（令和2）年におけるアメリカ合衆国、アラブ首長国連邦、オーストラリア、韓国、ドイツに対する日本の輸入額、輸出額、日本からの輸出額の多い上位3品目をそれぞれ示したものである。ドイツに該当するものはどれか。**1**～**5**から一つ選べ。解答番号は 39

表　2

	日本の輸入額（億円）	日本の輸出額（億円）	日本からの輸出額上位3品目		
			1位	2位	3位
1	17,506	5,933	乗用車	一般機械	バスとトラック
2	22,660	18,752	電気機器	一般機械	乗用車
3	28,398	47,666	一般機械	電気機器	鉄鋼
4	38,211	12,954	乗用車	一般機械	バスとトラック
5	74,369	126,122	乗用車	一般機械	電気機器

（『データブック　オブ・ザ・ワールド』2022年版より作成）

（10）次の **1** ～ **5** のうち、下線部の語句の説明として誤っているものはどれか。**1** ～ **5** から一つ選べ。
解答番号は 40

1　運河とは、舟運、灌漑、用水、排水のために設けた人工の水路のことである。近年では、レジャーや水力発電に利用されることがある。

2　国際河川とは、川の流域が複数の国に及ぶ水路のことである。条約により、海洋へおよび海洋から航行できる水路は、通商・交通の自由のためにすべての商船の航行に開放されると定められている。

3　パーク・アンド・ライドとは、市街地や観光地へ向かう人が、自宅の最寄り駅や市街地・観光地周辺の駐車場までをマイカーで行き、そこからは公共交通機関を利用することである。

4　ハブ空港とは、航空輸送において人や物を効率的に輸送できるとの発想から生まれた、乗り継ぎや積み替えの拠点となる中核空港のことである。

5　モータリゼーションとは、旅客においては自家用車から公共交通機関へ、貨物においてはトラックから鉄道、海運等へ利用する交通機関をかえることである。

5　次の問１～問３の問いに答えよ。

問１　次の文は、高等学校学習指導要領（平成30年３月告示）の「地理探究」の目標の一部である。次の（１）～（３）の問いに答えよ。

> 地理に関わる諸事象に関して、世界の空間的な諸事象の規則性、傾向性や、世界の諸地域の地域的特色や課題などを理解するとともに、①地図や（　ア　）などを用いて、②調査や諸資料から地理に関する様々な情報を適切かつ効果的に調べまとめる技能を身に付けるようにする。

（１）文中のアに当てはまる語句を答えよ。

（２）下線部①に関して、次の（ｉ）～（ii）の問いに答えよ。

（ｉ）地図上で航路を示す方法に等角航路と大圏航路がある。等角航路と大圏航路の特徴について、メルカトル図法上での表記にふれてそれぞれ簡潔に説明せよ。

（ii）地球を水平面に表現した地図と比べて、地球儀は広い範囲の地表面の状況を距離、面積、形のひずみがないように表現することができる。現存する最古の地球儀を1492年に作成したドイツの地理学者を答えよ。

（３）

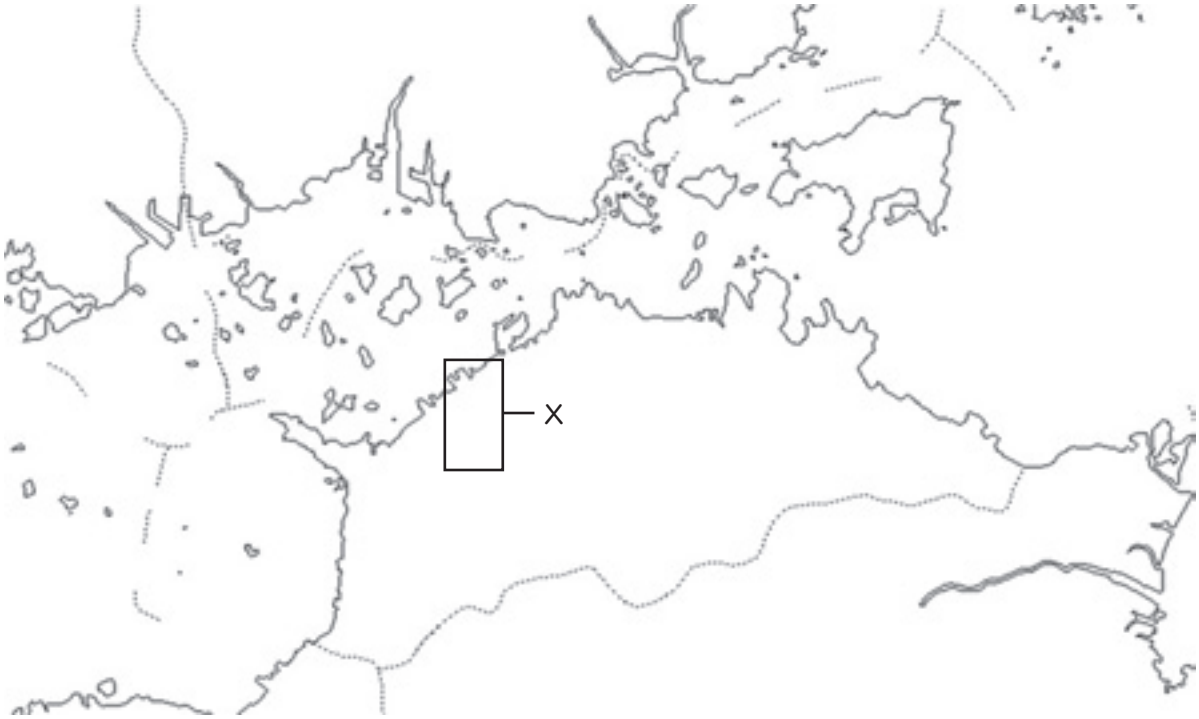

下線部②について、高校生のＭさんは瀬戸内の気候に興味をもち、香川県の自然環境や土地利用について調査を行った。下の図１を見て、この地域調査に関する次の（ｉ）～（iv）の問いに答えよ。

図　１

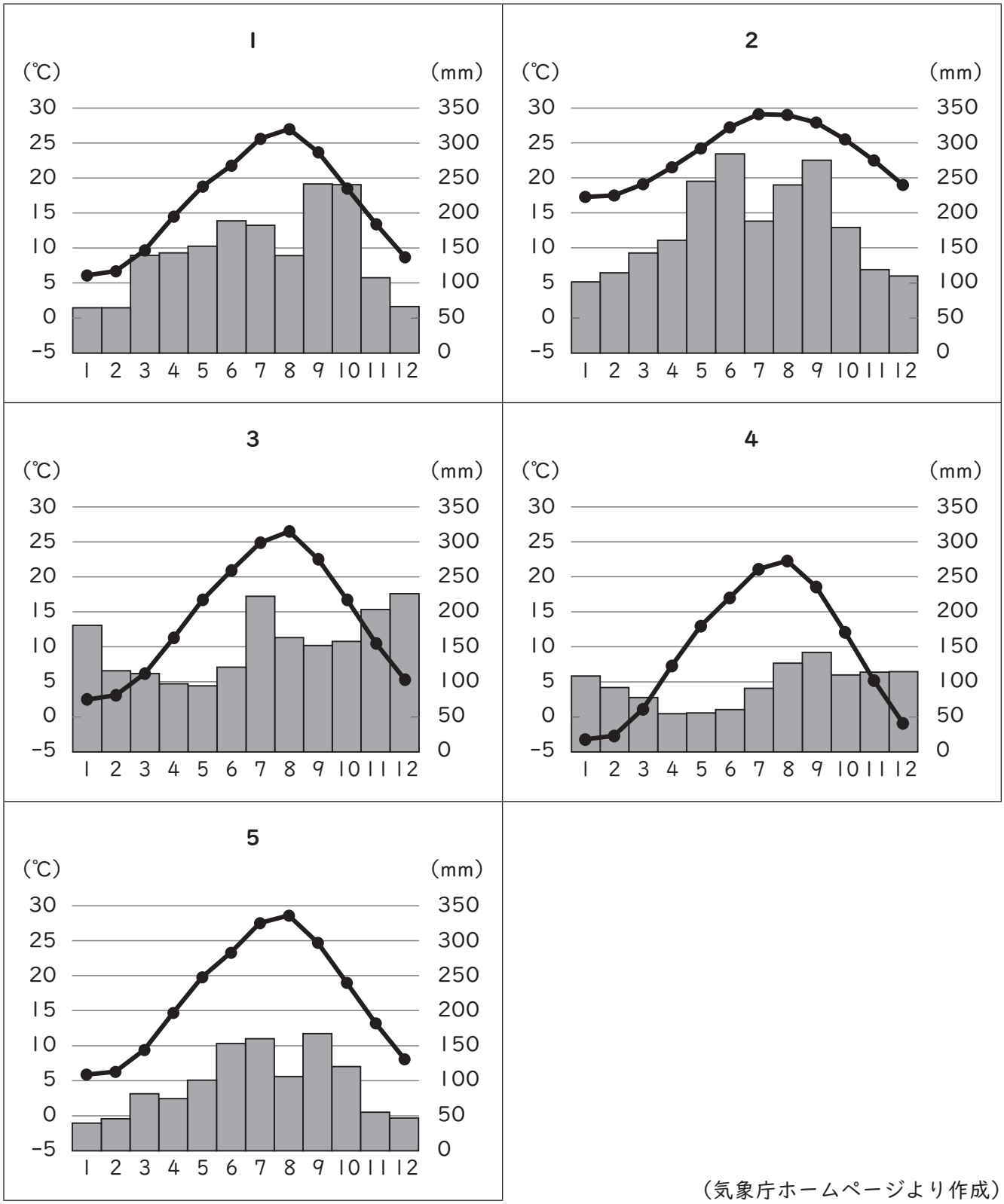

（ｉ）事前調査として、Ｍさんは香川県の気温と降水量について調べた。下の１～５のグラフは、日本の道県庁所在地の月平均気温と月降水量をそれぞれ示したものである。香川県の県庁所在地である高松市に該当するものはどれか。１～５から一つ選べ。

（気象庁ホームページより作成）

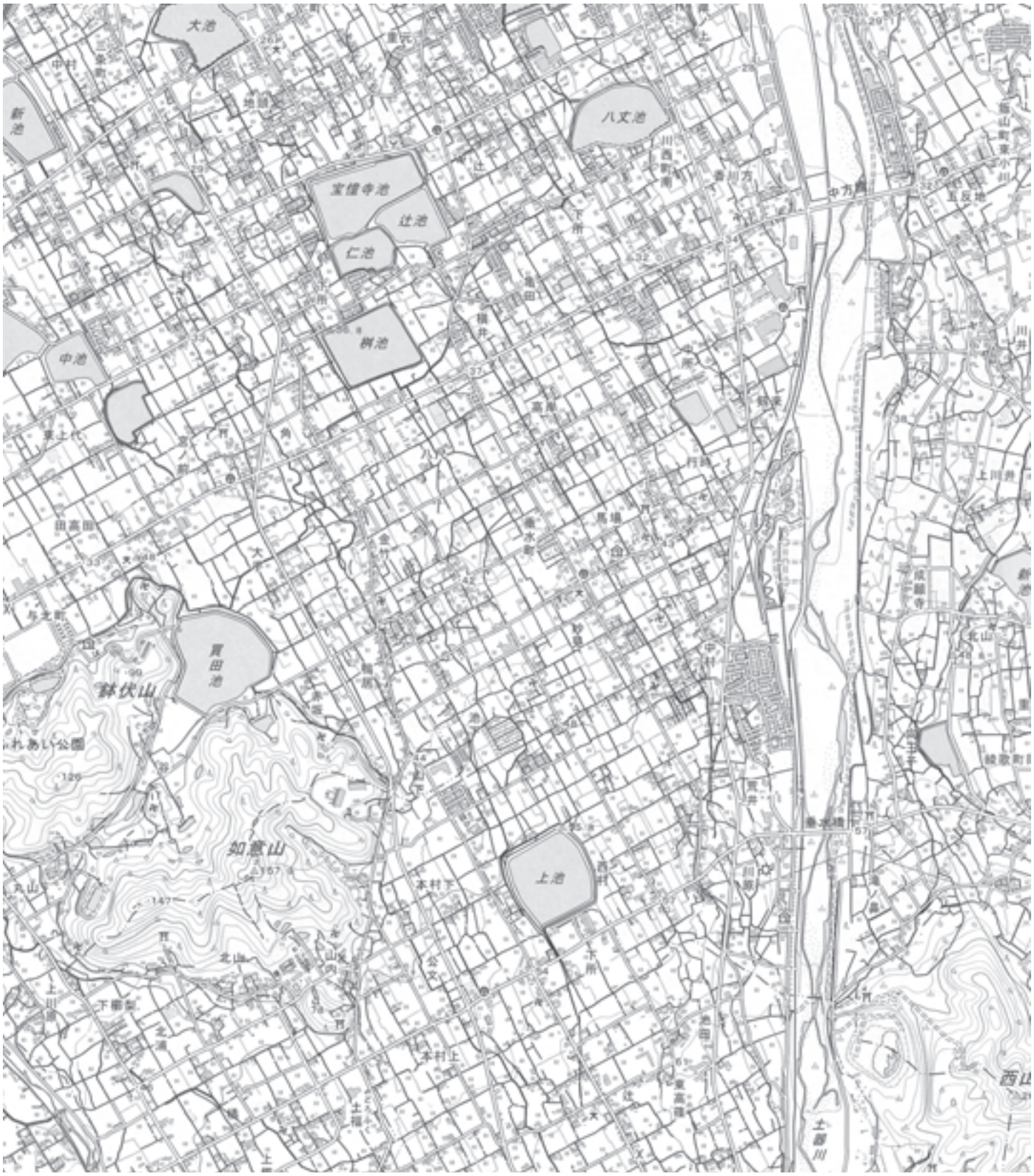

（ⅱ）Ｍさんは図１中のＸの範囲のうち、下の図２に示した範囲を歩き調査を行った。下の図２は、国土地理院が発行する２万５千分１地形図『善通寺』（平成31年４月１日発行）の一部を約120％に拡大したものである。次の（ａ）～（ｃ）の問いに答えよ。

図　２

（ａ）図２中の地域には、古代律令体制化において実施された農地の区画制度の遺構がみられる。この区画制度は何と呼ばれているか。

（ｂ）図２中の東側に流れる一級河川の土器川は、扇状地を流れる中下流部において天井川となっている。天井川の特徴について、形成過程にふれて簡潔に説明せよ。

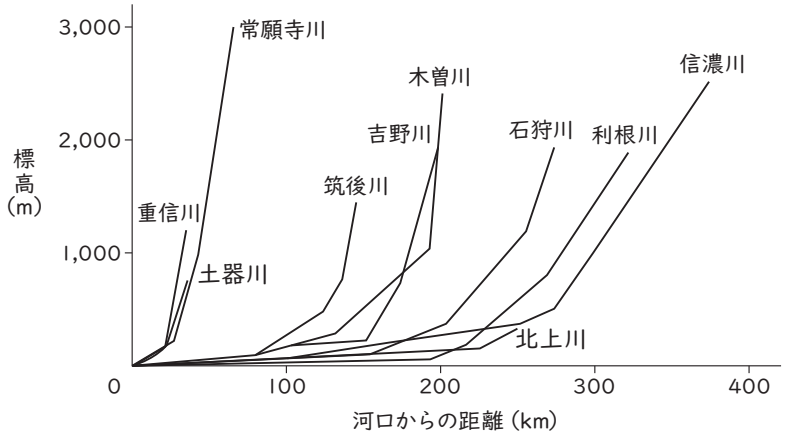

（ｃ）下の図３は、土器川と日本各地の河川の長さ及び河道勾配をグラフにまとめたものである。図２中にため池がみられる理由について、図３から読み取れること及び瀬戸内の気候の特徴にふれて説明せよ。

（国土交通省の資料より作成）

図　３

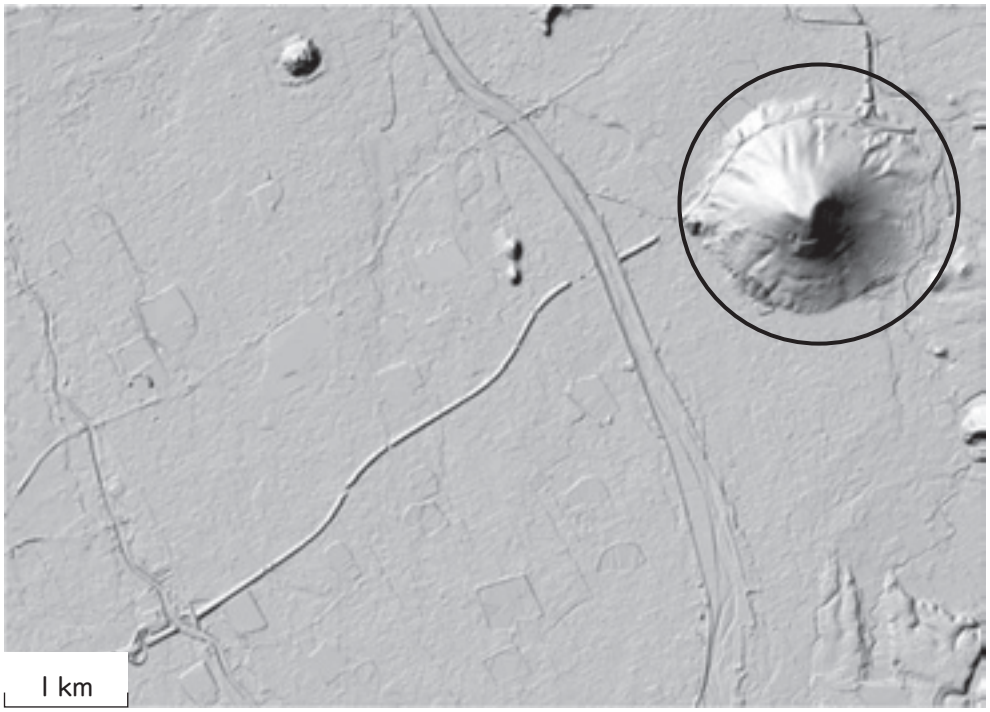

（ⅲ）Ｍさんは図１中のＸの範囲のうち、下の図４に示した典型地形について調べた。下の図４は、国土地理院が作成する陰影起伏図である。〇で囲んだ山は、メサが侵食によって縮小して、頂部に平坦地のない円錐形の独立した山となっている。こうした特徴をもつ山は何と呼ばれているか。カタカナで答えよ。

（国土地理院ウェブサイトより作成）

図　４

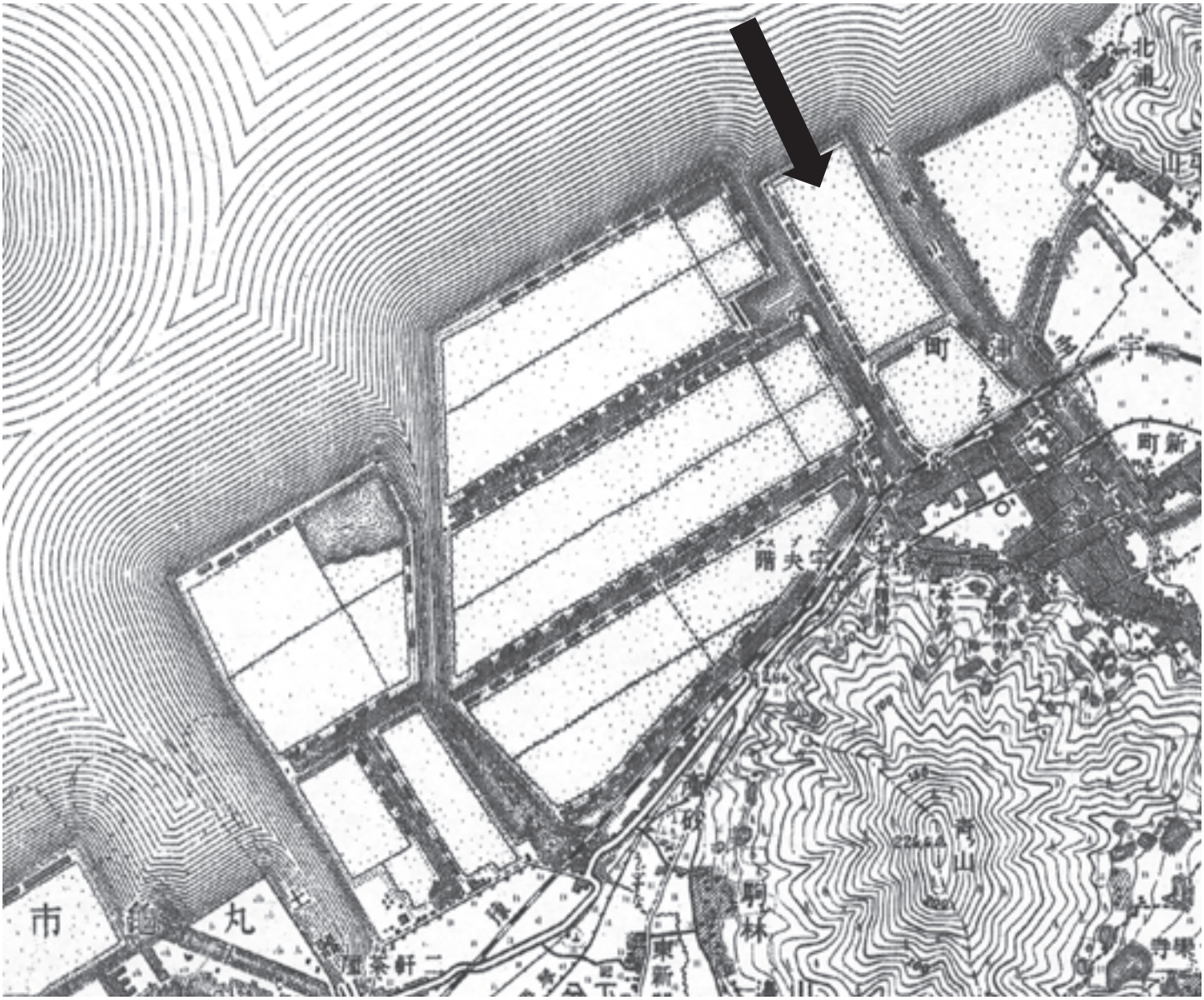

図　5

（ⅳ）Ｍさんは図１中のＸの範囲のうち、下の図５に示した範囲の古い地形図を調べた。下の図５は、大日本帝國陸地測量部が発行した２万５千分１地形圖『丸亀』（昭和６年12月28日発行）の一部を約150％に拡大したものである。図５中に矢印で示した箇所の地図記号は、昭和61年図式で廃止された。図５中に矢印で示した箇所の地図記号が表しているものを答えよ。

問２

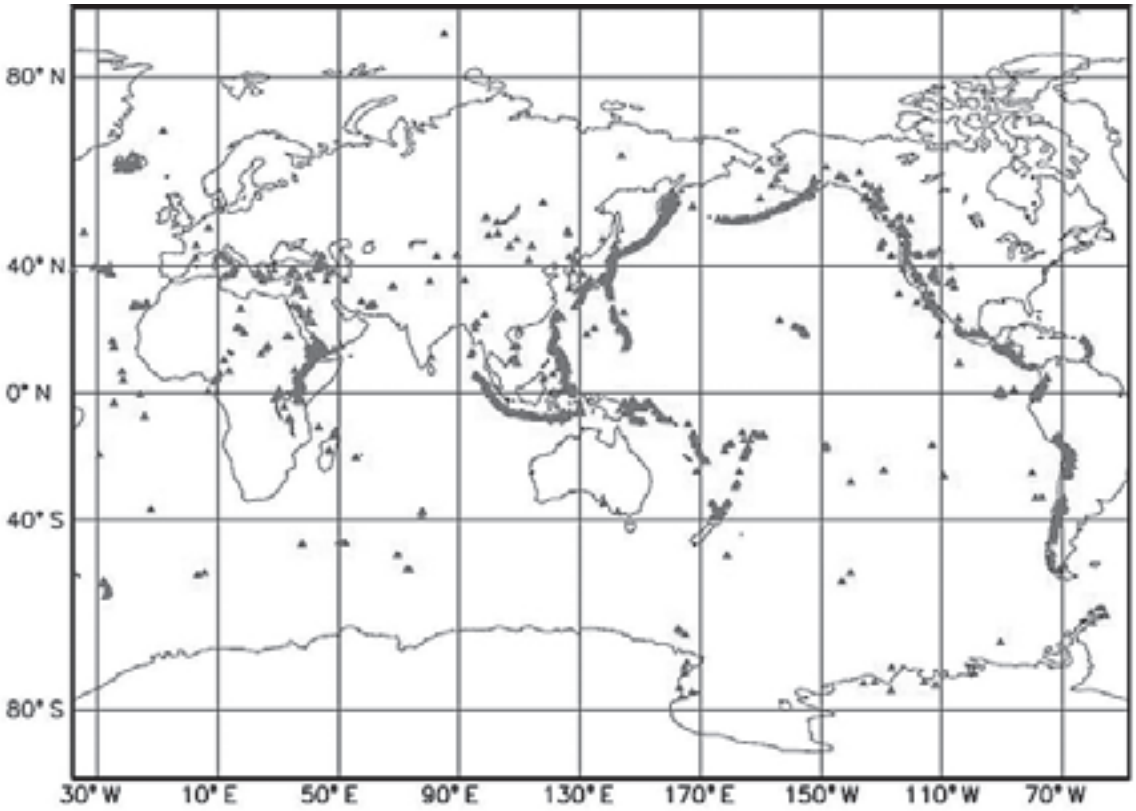

下の図６は、世界の火山の分布を示したものである。次の（１）～（４）の問いに答えよ。

（内閣府の資料より引用）

図　6

（１）ハワイ諸島に代表されるマントル深部の固定された熱源からマグマが上昇して火山活動がおこる地点は何と呼ばれているか。カタカナで答えよ。

（２）大西洋中央海嶺上に位置するアイスランドで、東西に引き裂く力により形成された、ほぼ南北方向に並ぶ地表の地割れは何と呼ばれているか。カタカナで答えよ。

（３）アフリカ大地溝帯で火山活動が起こる理由について、プレートの動きにふれて簡潔に説明せよ。

（４）次の**１**～**５**のうち、カルデラ湖はどれか。**１**～**５**からすべて選べ。

１　摩周湖
２　十和田湖
３　宍道湖
４　サロマ湖
５　琵琶湖

問３

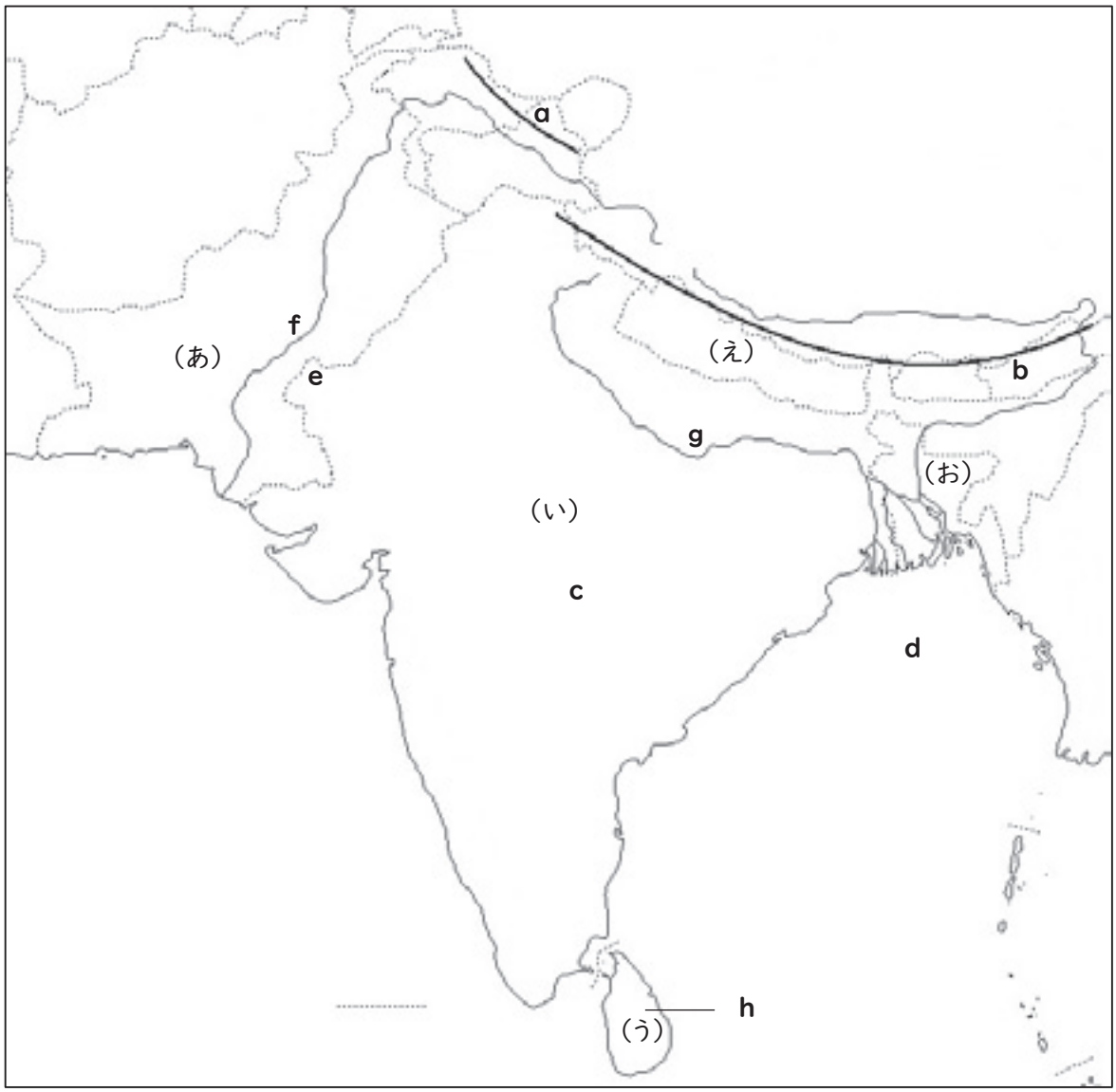

下の図７で示された南アジアに関する次の（１）～（７）の問いに答えよ。なお、図７中の（あ）～（お）は国を示している。

図　７

（１）図７中の **a**・**b** の山脈名、**c** 付近の高原名、**d** の湾名、**e** 付近の砂漠名、**f**・**g** の河川名、**h** の島名を答えよ。

（２）インド・ヨーロッパ語族インド語派の言語の一つで、ペルシア文字を改良した字体を用いて右から左へ横書きする、図７中の（あ）の国において国語となっている言語名を答えよ。

（3）下の表１は、図７中の（い）の国の2019年における輸入額及び輸出額の多い上位５品目をそれぞれ示したものである。図７中の（い）の国の貿易形態について、表１中の輸出入の品目の特徴にふれて簡潔に説明せよ。

表　１

輸入	輸出
原油	石油製品
機械類	機械類
金（非貨幣用）	ダイヤモンド
石炭	医薬品
ダイヤモンド	繊維品

（『世界国勢図会』2021／22年版より作成）

（4）次の**１**～**５**のうち、図７中の（う）の国において信仰する人口の割合が最も多い宗教はどれか。**１**～**５**から一つ選べ。

１　イスラム教
２　キリスト教
３　ジャイナ教
４　ヒンドゥー教
５　仏教

（5）次の**1**～**6**の写真は、図7中の（あ）、（い）及び（え）の国にある世界遺産である。**1**～**6**のうち、図7中の（え）の国において登録されているものをすべて選べ。

1 著作権保護の観点により、本作品を掲載いたしません。 出典： Sagarmatha National Park – Gallery – UNESCO World Heritage Centre ユネスコ（Webサイト） サガルマータ国立公園	**2** 著作権保護の観点により、本作品を掲載いたしません。 出典： Western Ghats – Gallery – UNESCO World Heritage Centre ユネスコ（Webサイト） 西ガーツ山脈
3 著作権保護の観点により、本作品を掲載いたしません。 出典： Ajanta Caves – Gallery – UNESCO World Heritage Centre ユネスコ（Webサイト） アジャンター石窟群	**4** 著作権保護の観点により、本作品を掲載いたしません。 出典： Taj Mahal – Gallery – UNESCO World Heritage Centre ユネスコ（Webサイト） タージ・マハル
5 著作権保護の観点により、本作品を掲載いたしません。 出典： Lumbini, the Birthplace of the Lord Buddha – Gallery – UNESCO World Heritage Centre ユネスコ（Webサイト） 仏陀の生誕地ルンビニ	**6** 著作権保護の観点により、本作品を掲載いたしません。 出典： Archaeological Ruins at Moenjodaro – Gallery – UNESCO World Heritage Centre ユネスコ（Webサイト） モヘンジョダロの遺跡群

（国際連合教育科学文化機関の資料より作成）

（6）

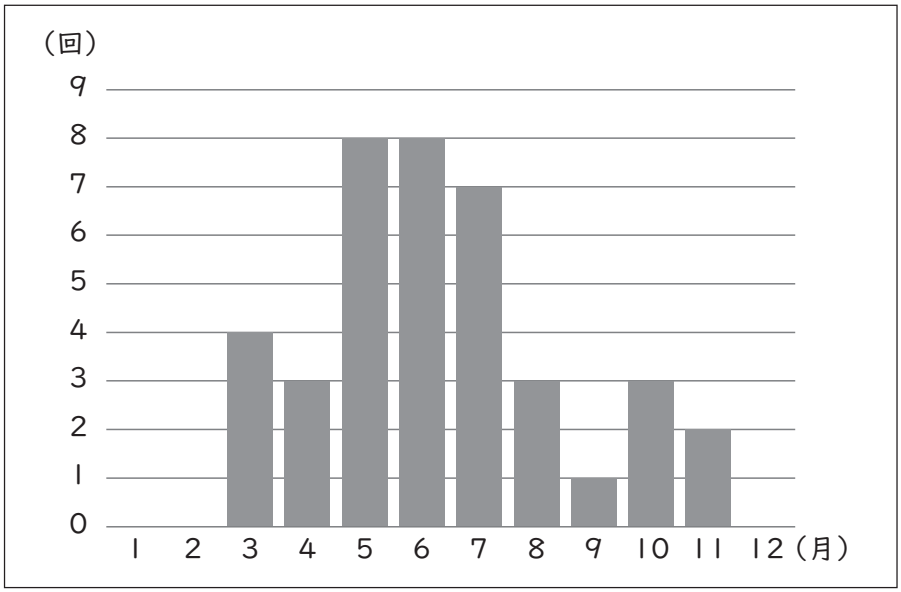

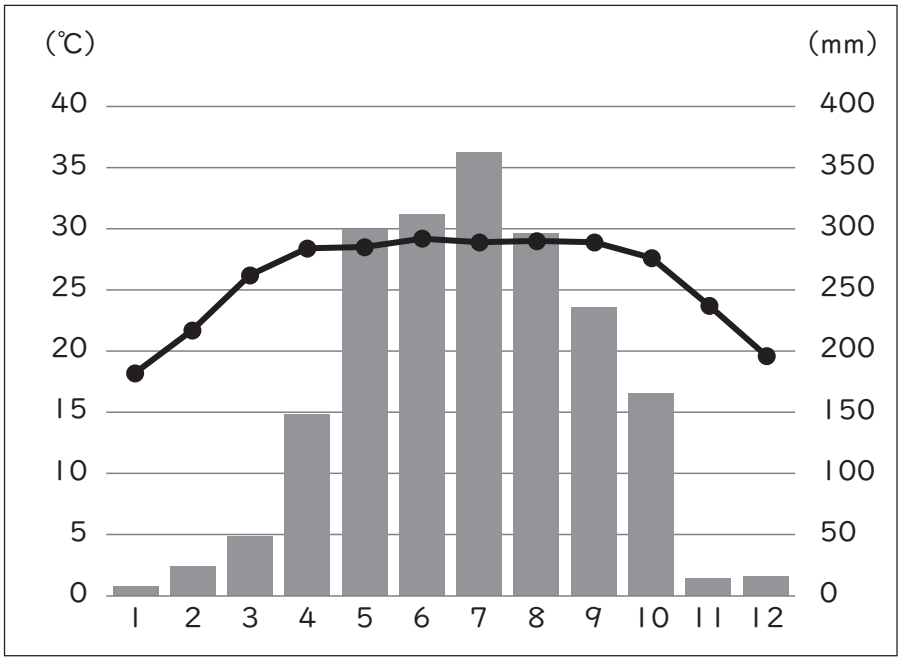

図　8

下の図８は、2007年から2021年において図７中の（お）の国で発生した、洪水等の水害の発生月と発生回数についてまとめたものである。図９は、図７中の（お）の国の首都の月平均気温と月降水量をそれぞれ示したものである。図７中の（お）の国において発生する洪水等の水害の要因について、地形、気候及び気象の特徴にふれて「高潮」の語を用いて説明せよ。

（アジア防災センターホームページより作成）

（気象庁ホームページより作成）

図　9

（7）図７中の（お）の国において、経済学者であるムハマド・ユヌスが設立したグラミン銀行は、マイクロファイナンスと呼ばれる小規模金融を行っている。マイクロファイナンスにおける融資について、簡潔に説明せよ。ただし、融資対象者及び資金の使途にふれて「担保」の語を用いること。

令和５年度大阪府公立学校教員採用選考テスト

三次選考択一問題の正答について

校種	高等学校	教科・科目	地理

解答番号	正答番号	解答番号	正答番号	解答番号	正答番号	解答番号	正答番号
1	3	11	5	21	2	31	2
2	1	12	3	22	5	32	5
3	5	13	1	23	5	33	1
4	4	14	5	24	3	34	4
5	2	15	3	25	4	35	2
6	3	16	4	26	5	36	1
7	2	17	2	27	4	37	3
8	3	18	2	28	2	38	4
9	1	19	4	29	1	39	2
10	2	20	5	30	3	40	5

受験番号	

令和５年度大阪府公立学校教員採用選考テスト

高等学校　地理歴史（地理）解答用紙（２枚のうち１）

5

得点	

問１

（１）	地理情報システム		／			
（２）	（ｉ）	等角航路は、進行方向を一定の方位角に保つ航路であり、メルカトル図法上では直線で表される。大圏航路は、地球表面上の２点を結ぶ最短距離となる航路であり、メルカトル図法上ではほとんどの場合曲線で表される。				／
	（ii）	マルティン＝ベハイム				／
（３）	（ｉ）	５		／		
	（ii）	（ａ）	条里制	／		
		（ｂ）	人工の堤防によって流路を固定された結果、堤防内に多量の砂礫が堆積して、河床が周囲の平野面より高くなってしまった河川である。			／
		（ｃ）	土器川は、河口付近まで河道が急勾配であり、河川の長さも短いため、雨が降ってもすぐに海へ流れてしまうことと、瀬戸内の気候は年間を通して降水量が少ないことから、不足しがちな水を確保するために図２中にため池がみられる。			／
	（iii）	ビュート		／	（iv）	塩田 ／

問２

（１）	ホットスポット	／	（２）	ギャオ	／
（３）	アフリカ大地溝帯は地下からのマントルの上昇により、プレートが東西に引き裂かれ、マントルの一部がマグマとなって噴出するため。				／
（４）	１、２	／			

受験番号	

令和５年度大阪府公立学校教員採用選考テスト

高等学校　地理歴史（地理）解答用紙（２枚のうち２）

5（続き）

問３

（１）	a	カラコルム　山脈	／	b	ヒマラヤ　山脈	／
	c	デカン　高原	／	d	ベンガル　湾	／
	e	大インド（タール）　砂漠	／	f	インダス　川	／
	g	ガンジス（ガンガー）　川	／	h	セイロン　島	／
（２）	ウルドゥー語		／			
（３）	原油を輸入して石油製品を輸出していること、ダイヤモンドを輸出入していることから、外国から原材料等を輸入し、これを国内で加工して製品をつくり、製品を輸出する加工貿易を行っている。					／
（４）	５		／			
（５）	１、５		／			
（６）	(お)の国の国土の大部分は、複数の大河川の沖積作用によって形成された三角州（デルタ）で低平地である。かつ、雨季にモンスーンの影響を受けて降水量が増えること、暴風雨を伴うサイクロンによる高潮が要因となり、洪水等の水害が発生する。					／
（７）	貧困層や低所得層を対象として、使途は起業や就労で所得を創出することに限定して行われている無担保の小口融資のことである。					／